Ficha para inicial - 3 años

Autor: Jenniffer Germosen

Fecha:

Conteo del número 3

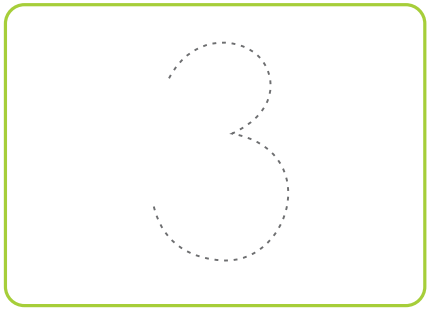

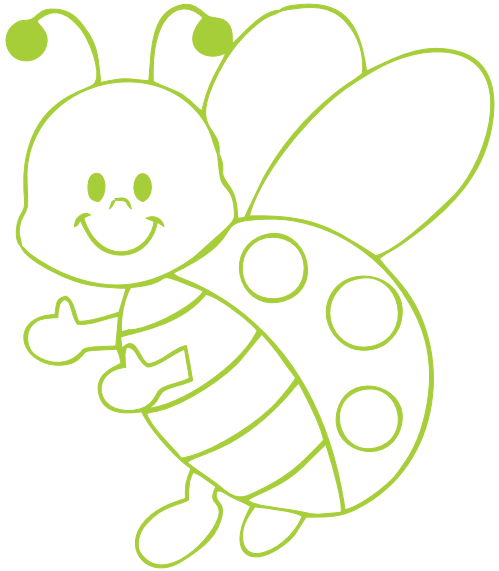

¿Cuántas mariquita son?

¿Cuántos círculos tiene la mariquita?

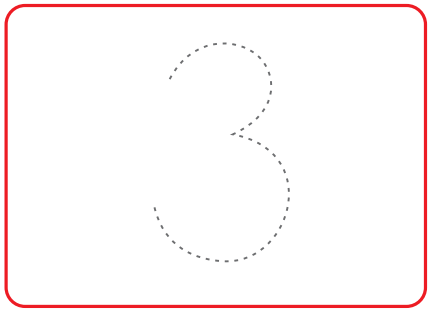

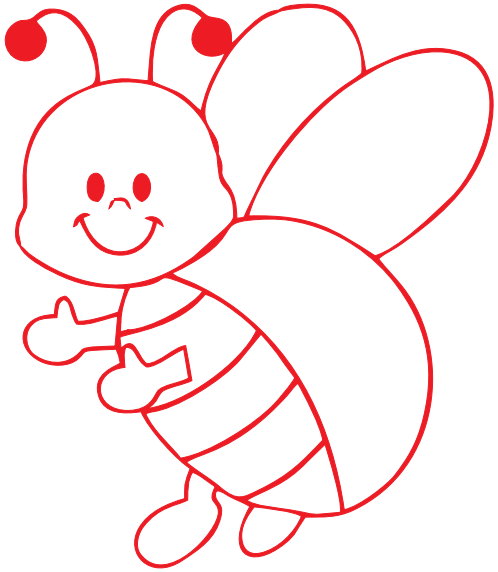

Completa los que faltan y colorealos de rojo.

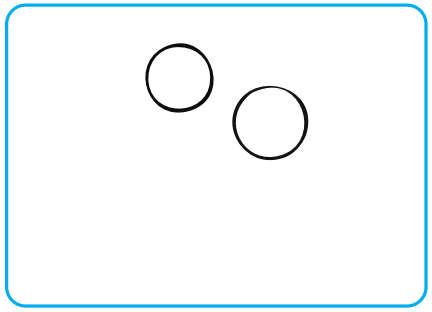

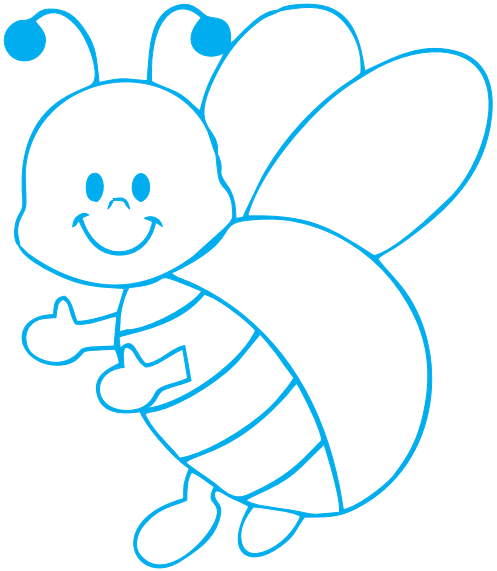

Lógico matemática

©Copyright www.materialdeaprendizaje.com

inicial tres años